9 Zahlungsmittel im Verlauf der Zeit

Aufgabe

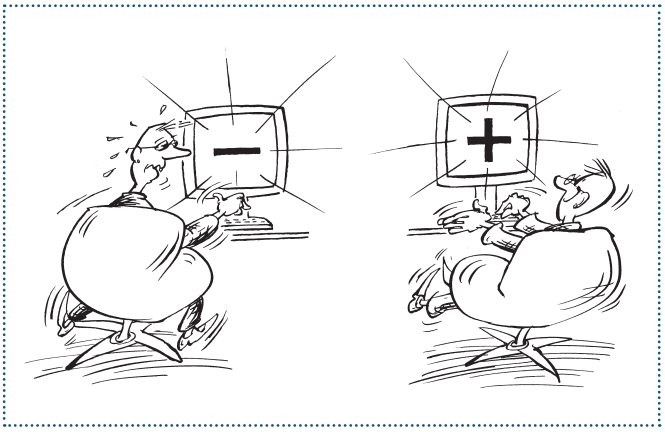

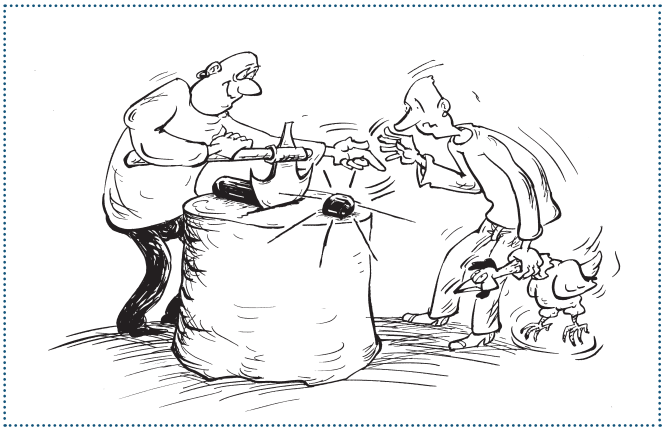

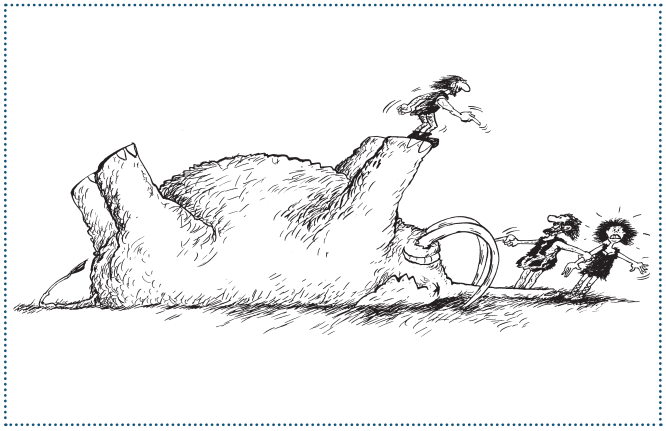

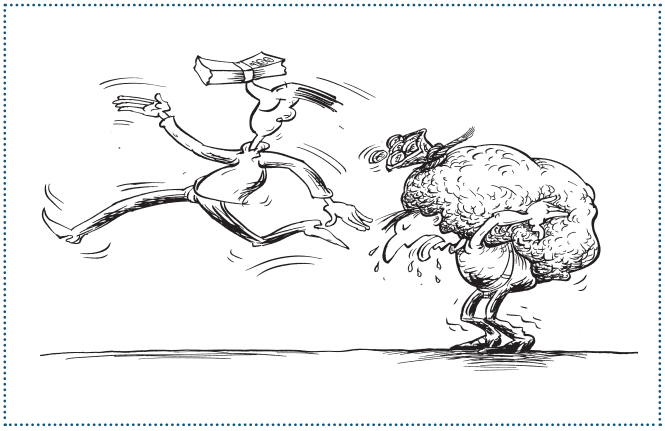

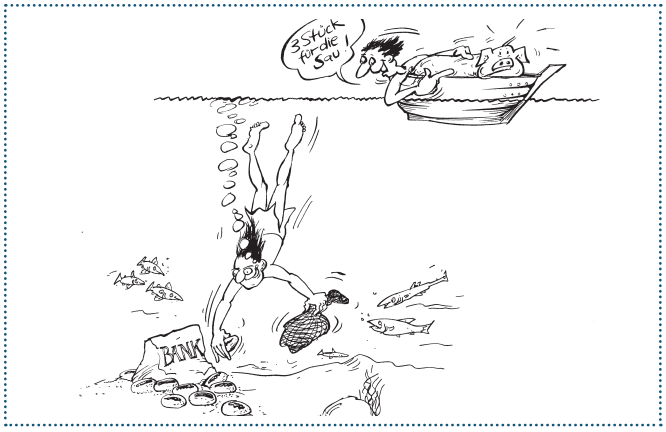

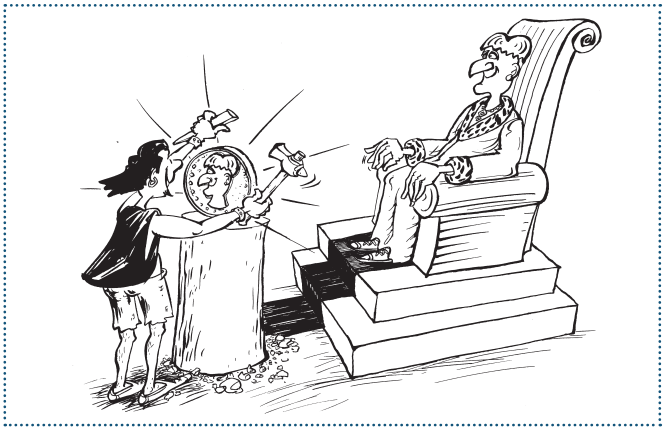

Von der Münze zum Papiergeld

Texte: MIC gGmbH, Grafische Umsetzung: Hagemann Bildungsmedien
Grafik: MIC gGmbH

9 Zahlungsmittel im Verlauf der Zeit
Aufgabe

Von der Münze zum Papiergeld

Ordne die Illustrationen auf dem Ausschneidebogen in zeitlicher Reihenfolge von früher bis heute! Benenne die jeweilige Art des Zahlungsmittels!

1

2

3

4

5

6

Texte: MIC gGmbH, Grafische Umsetzung: Hagemann Bildungsmedien